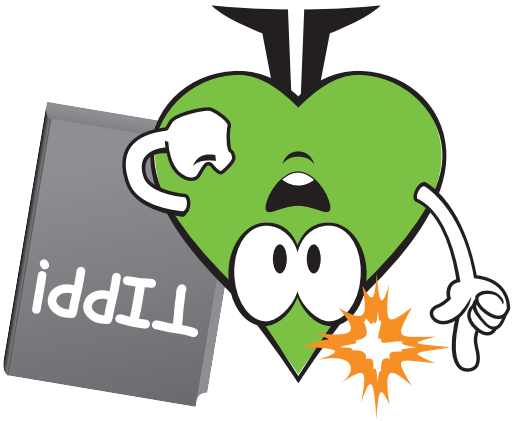

Tipp 1

4 ★ ☆

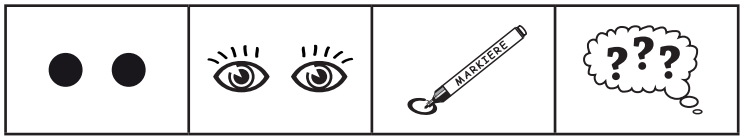

4 ☆ ★

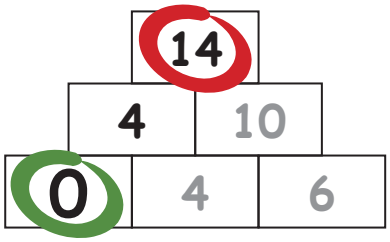

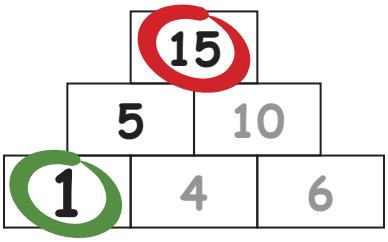

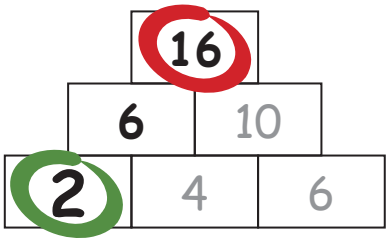

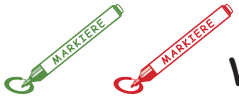

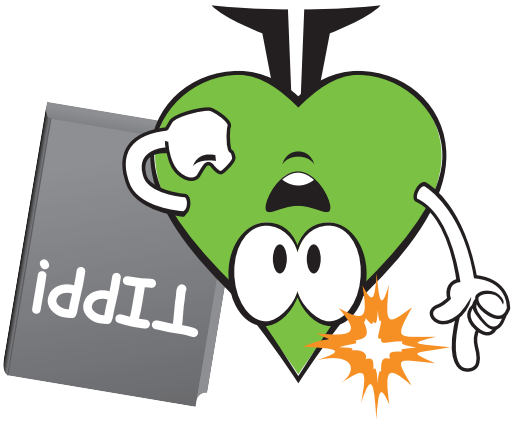

Was passiert mit dem Deckstein, wenn der linke Eckstein um 1 größer wird?

Wenn der linke Eckstein um 1 größer wird, **dann** _____

_____

Tipp 2

4 ★ ☆

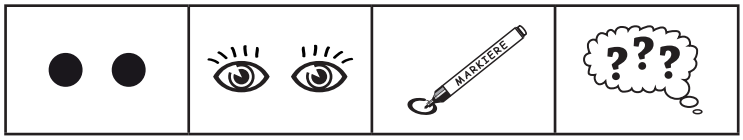

4 ☆ ★

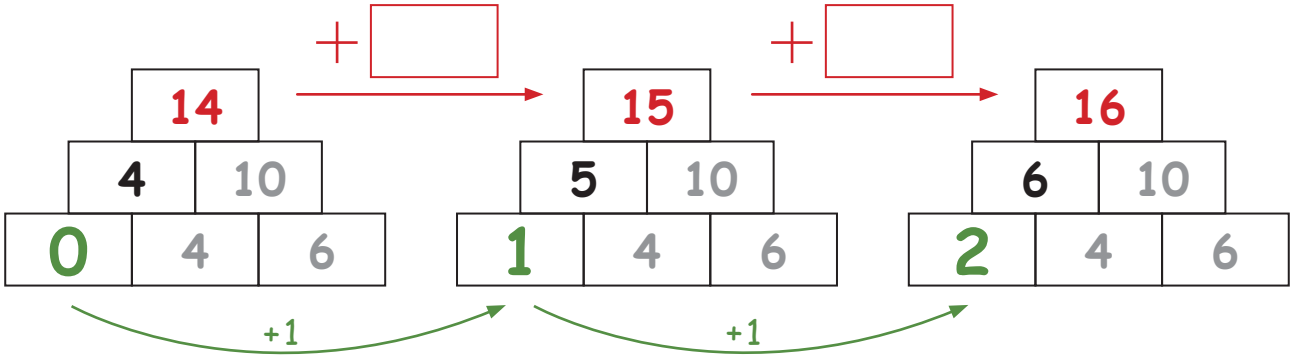

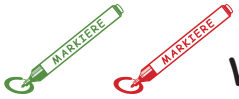

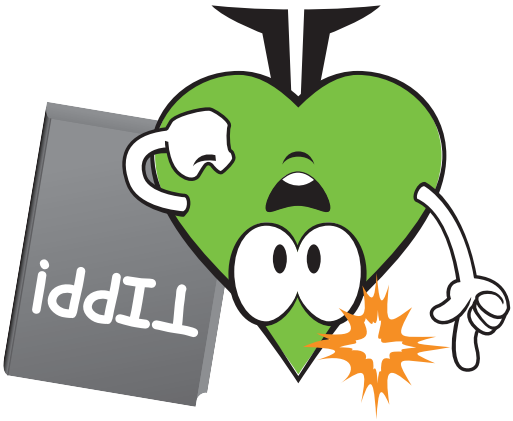

Was passiert mit dem Deckstein, wenn der linke Eckstein um 1 größer wird?

Wenn der linke Eckstein um 1 größer wird, **dann** _____

_____

Tipp 3

4 ★ ☆

● ● ●	???	

4 ☆ ★

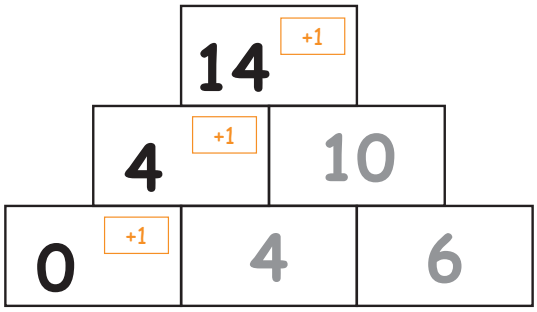

Begründe, **warum** das so ist!

Begründung:

Wenn der linke Eckstein um 1 größer wird,
dann werden auch der _____ Stein in der _____ Reihe
und der _____ genau um 1 größer.

Deckstein	linke	zweiten

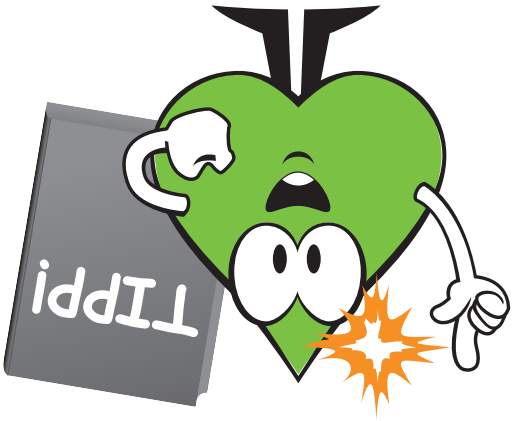

Tipp 1

4 ★★

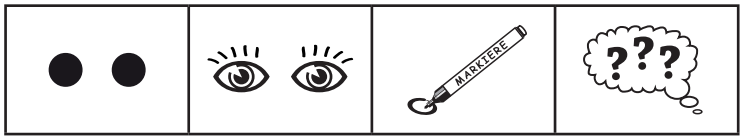

4 ★★

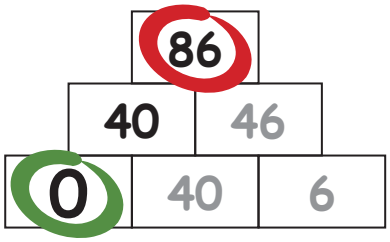

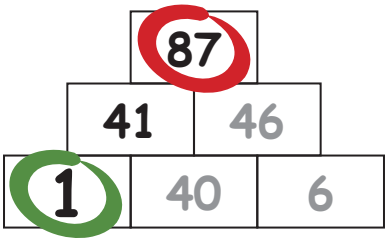

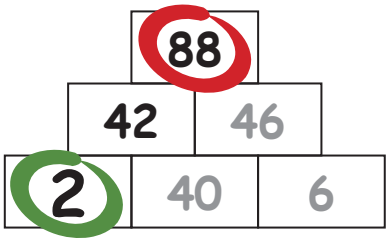

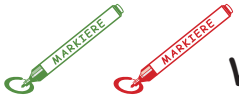

Was passiert mit dem Deckstein, wenn der linke Eckstein um 1 größer wird?

Wenn der linke Eckstein um 1 größer wird, **dann** _____

_____

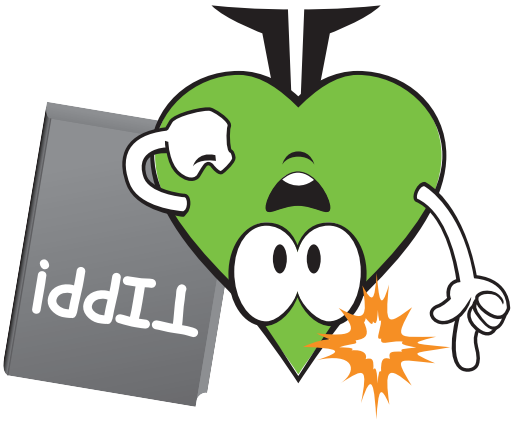

Tipp 2

4 ★★

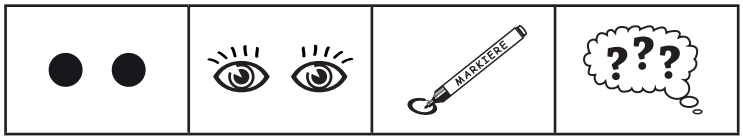

4 ★★

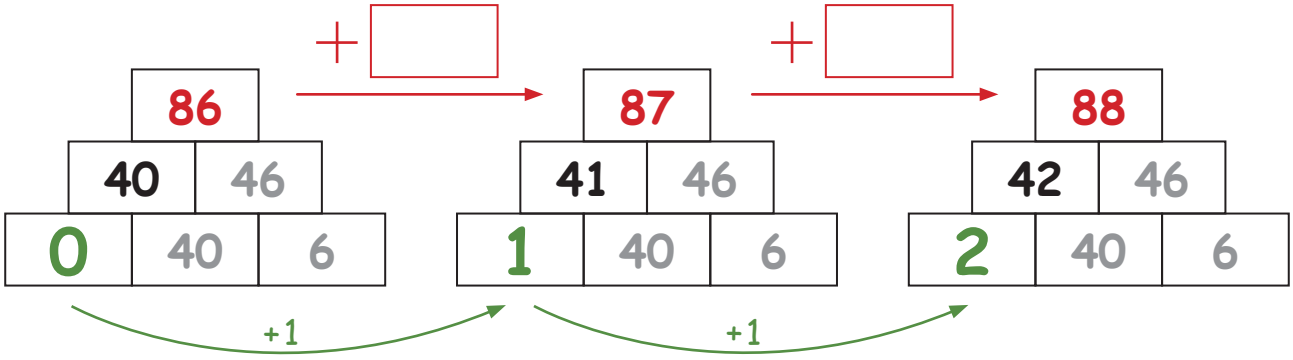

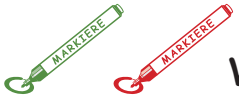

Was passiert mit dem Deckstein, wenn der linke Eckstein um 1 größer wird?

Wenn der linke Eckstein um 1 größer wird, **dann** _____

_____

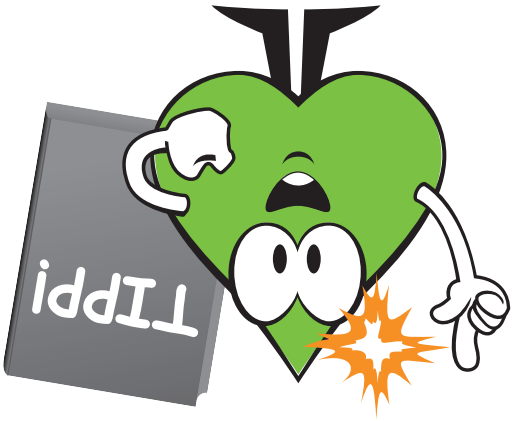

Tipp 3

4 ★★

● ● ● | ??? | ✎

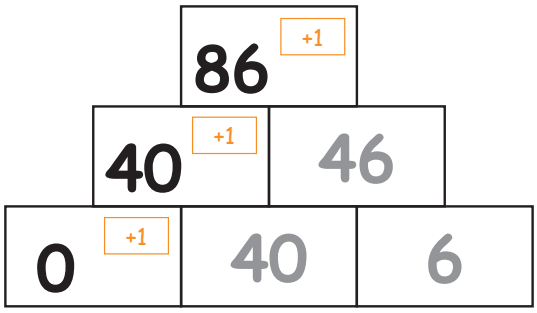

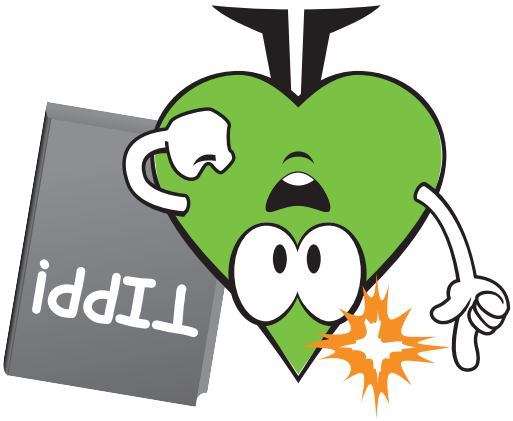

4 ★★

Begründe, **warum** das so ist!

Begründung:

Wenn der linke Eckstein um 1 größer wird,
dann werde auch der _____ Stein in der _____ Reihe
und der _____ genau _____ größer...

Deckstein	linke	um 1	zweiten

Tipp 1

5 ★ ☆

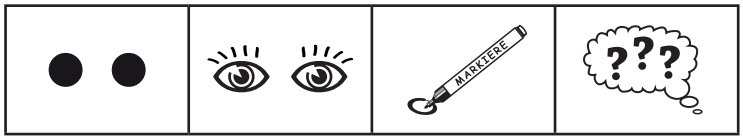

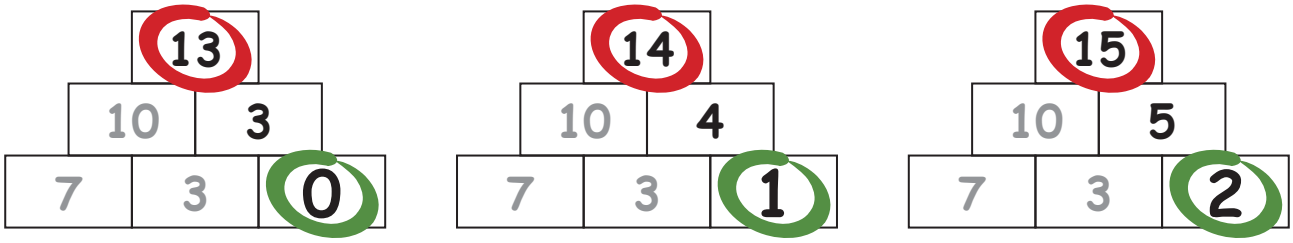

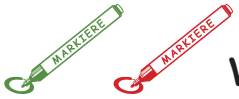

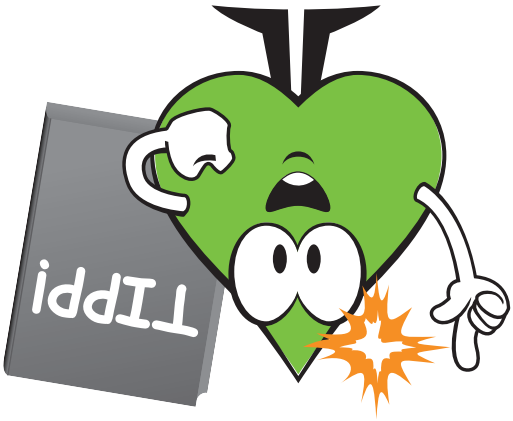

5 ☆ ★

Was passiert mit dem Deckstein, wenn der rechte Eckstein um 1 größer wird?

Wenn der rechte Eckstein um 1 größer wird, **dann** _____

_____

Tipp 2

5 ★ ☆

● ●	👁 👁	MARKIERE	???

5 ☆ ★

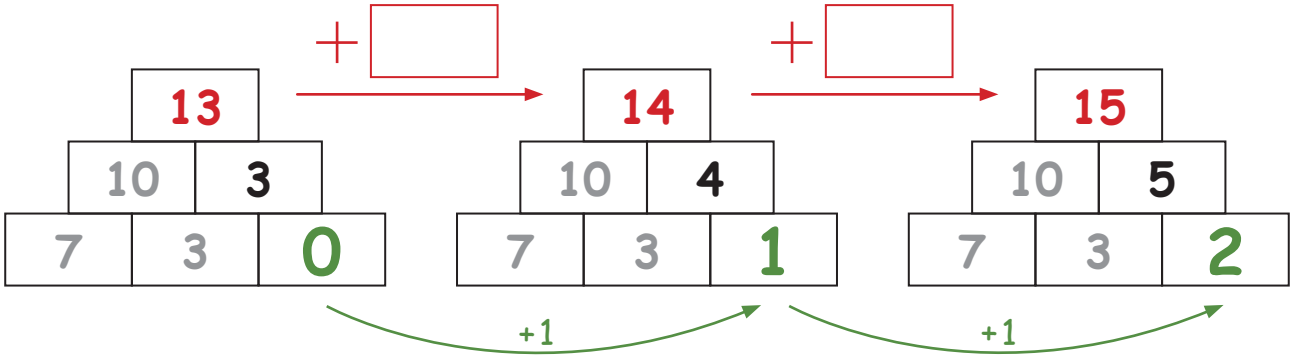

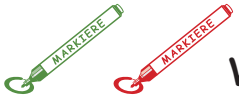

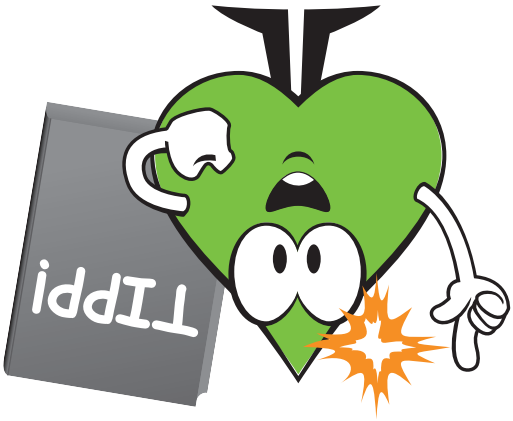

Was passiert mit dem Deckstein, wenn der rechte Eckstein um 1 größer wird?

Wenn der rechte Eckstein um 1 größer wird, **dann** _____

_____

Tipp 3

5 ★ ☆

● ● ● | ??? | ✎

5 ☆ ★

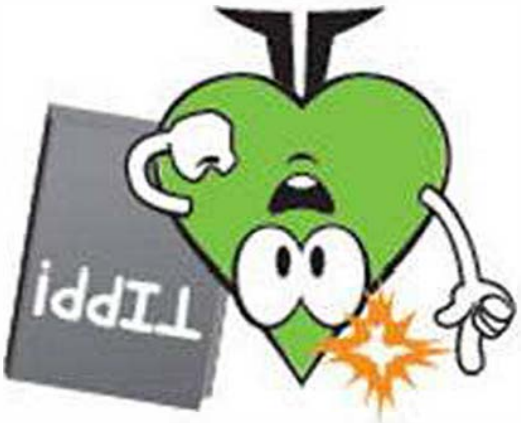

Begründe, **warum** das so ist!

	13 +1	
10	3 +1	
7	3	0 +1

Begründung:

Wenn der rechte Eckstein um 1 größer wird,
dann werden auch der _____ Stein in der _____ Reihe
und der _____ genau um 1 größer.

rechte | Deckstein | zweiten

Tipp 1

5 ★★

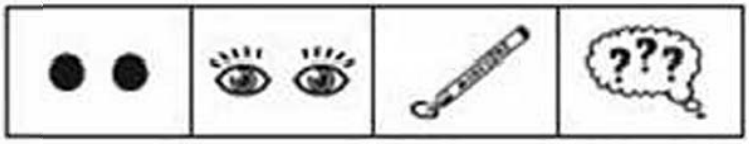

5 ★★

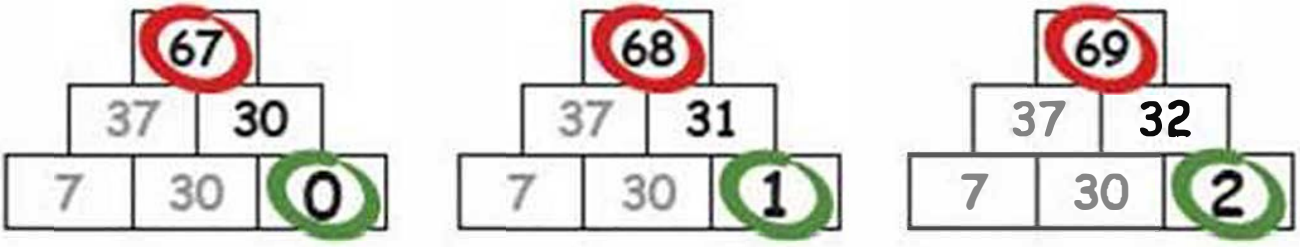

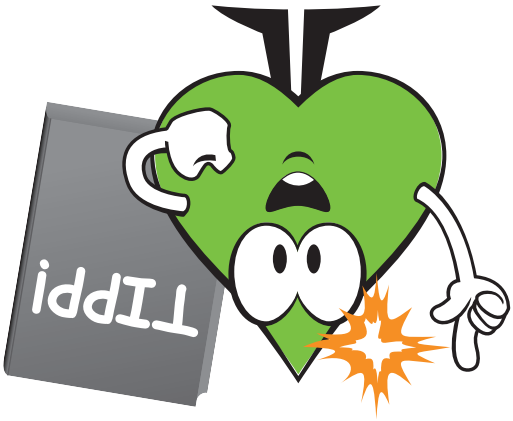

Was passiert mit dem **Deckstein**, wenn der **rechte Eckstein** um 1 größer wird?

Wenn der **rechte Eckstein** um 1 größer wird, dann _____

_____

Tipp 2

5 ★★

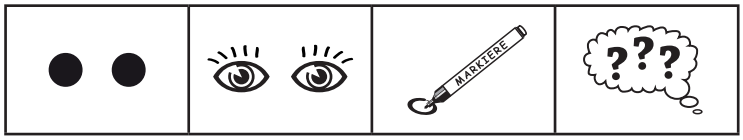

5 ★★

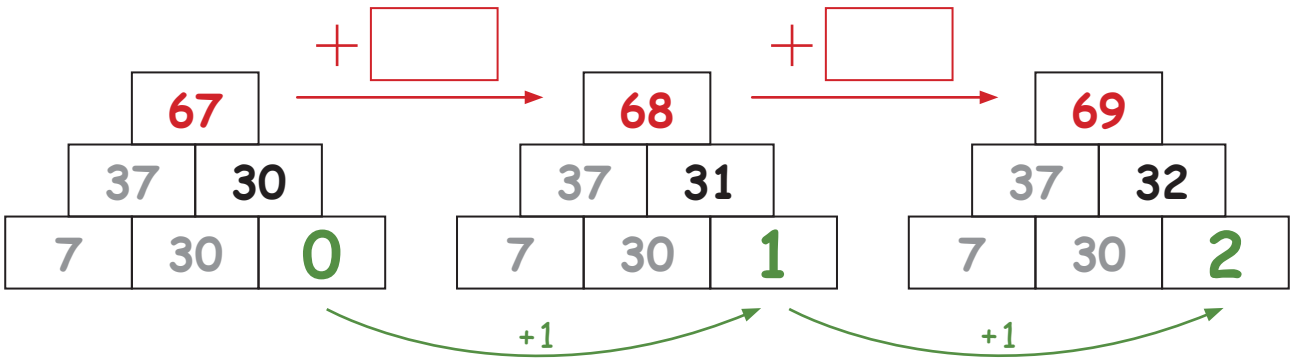

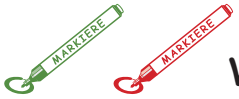

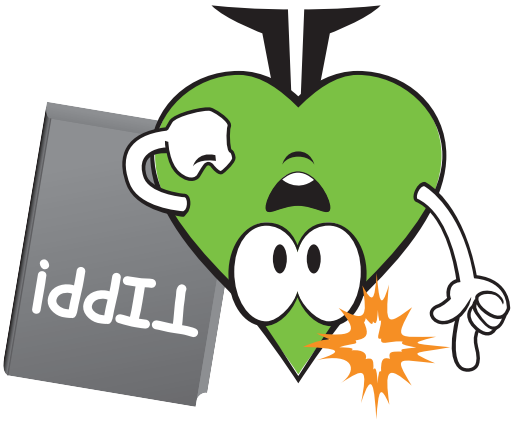

Was passiert mit dem Deckstein, wenn der rechte Eckstein um 1 größer wird?

Wenn der rechte Eckstein um 1 größer wird, **dann** _____

_____

Tipp 3

5 ★★

● ● ●	???	

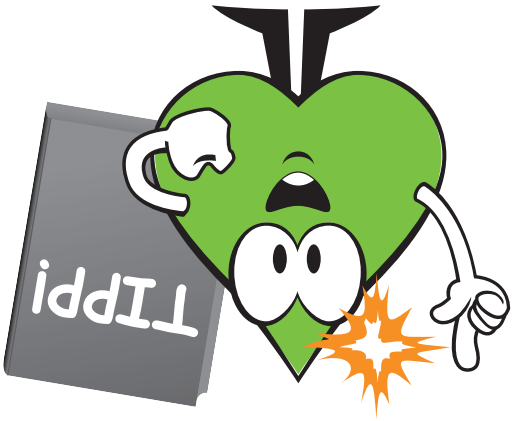

5 ★★

Begründe, **warum** das so ist!

	67 +1	
37	30 +1	
7	30	0 +1

Begründung:

Wenn der rechte Eckstein um 1 größer wird,
dann werden auch der _____ Stein in der _____ Reihe
und der _____ genau _____ größer...

zweiten	Deckstein	rechte	um 1

Tipp 1

6 ★ ☆

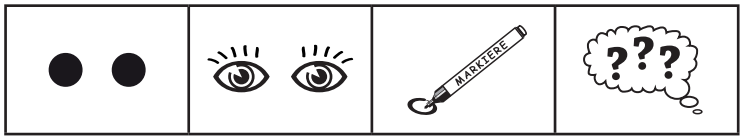

6 ☆ ★

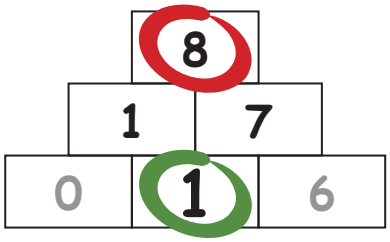

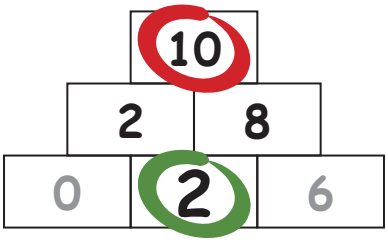

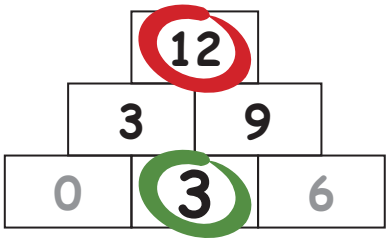

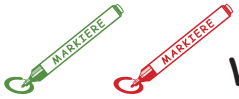

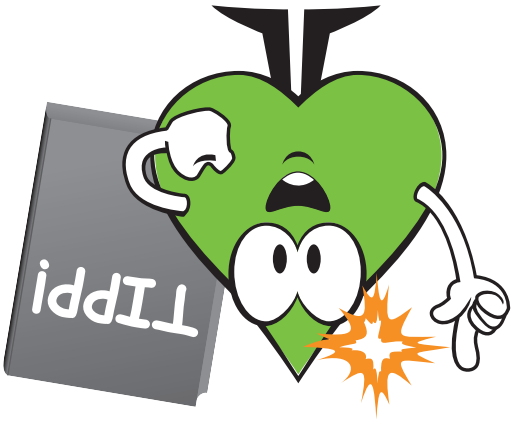

Was passiert mit dem Deckstein, wenn der Mittelstein um 1 größer wird?

Wenn der Mittelstein um 1 größer wird, **dann** _____

_____

Tipp 2

6 ★ ☆

● ●	👁 👁	MARKIERE	???

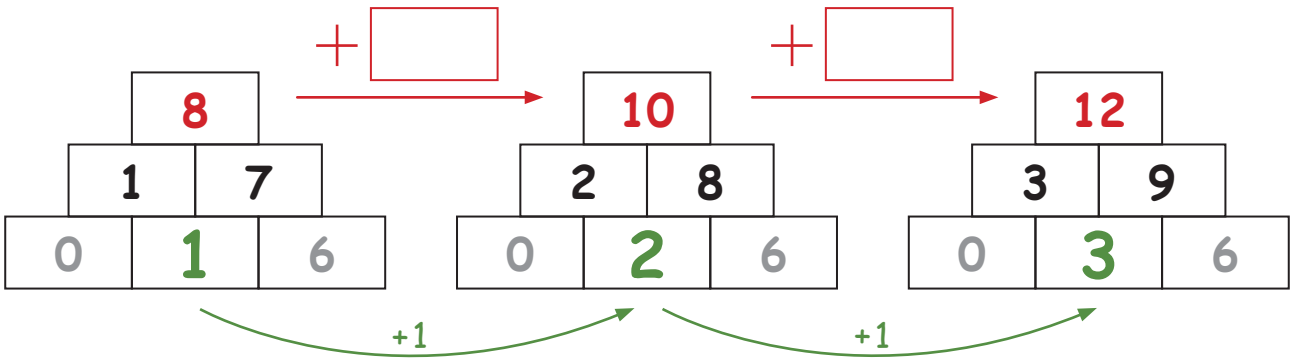

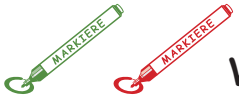

6 ☆ ★

Was passiert mit dem Deckstein, wenn der Mittelstein um 1 größer wird?

Wenn der Mittelstein um 1 größer wird, **dann** _____

_____

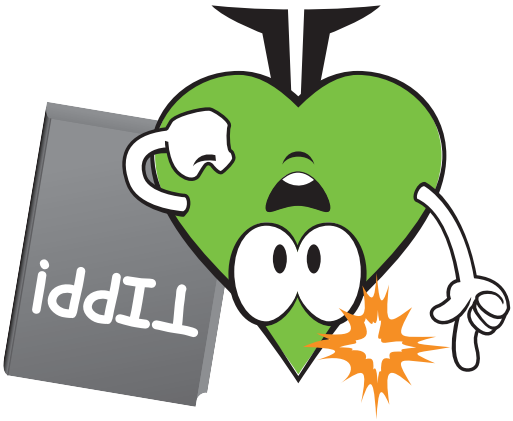

Tipp 3

7 ☆ ★

● ● ●	???	

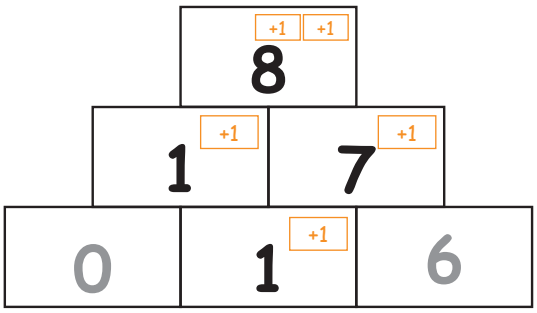

7 ☆ ★

Begründe, **warum** das so ist!

Begründung:

Wenn der Mittelstein um 1 größer wird, dann werden _____ Steine in der zweiten Reihe auch _____ größer.
Der _____ wird dann _____ größer.

beide	um 2	Deckstein	um 1

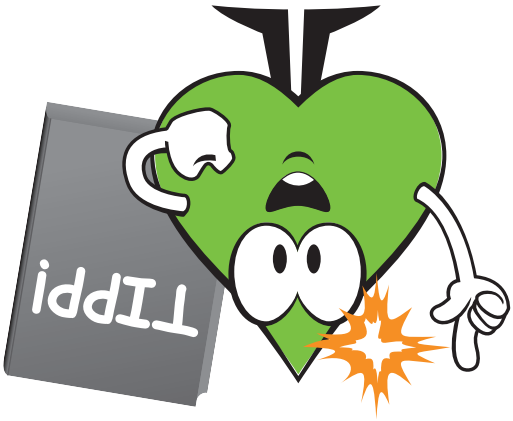

Tipp 1

6 ★★

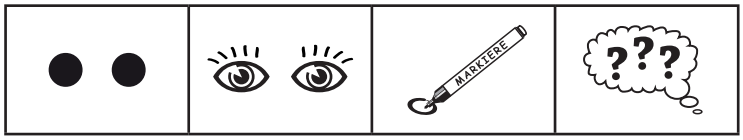

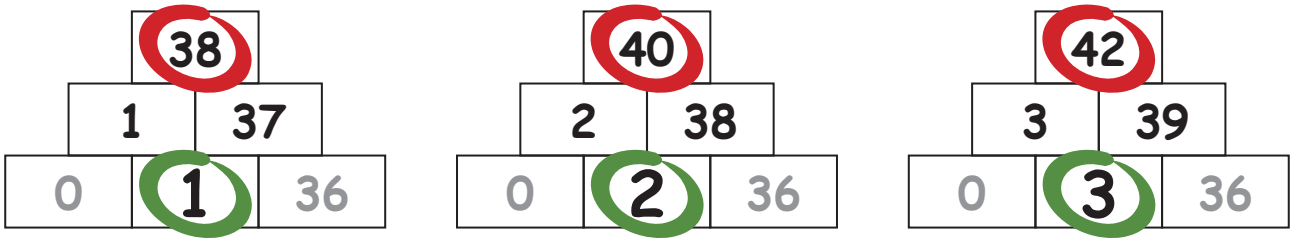

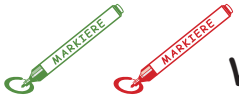

6 ★★

Was passiert mit dem Deckstein, wenn der Mittelstein um 1 größer wird?

Wenn der Mittelstein um 1 größer wird, **dann** _____

_____

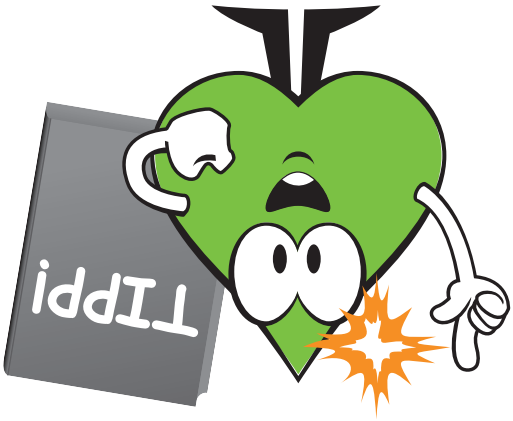

Tipp 2

6 ★★

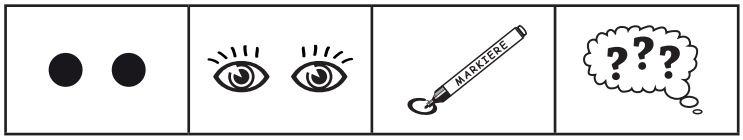

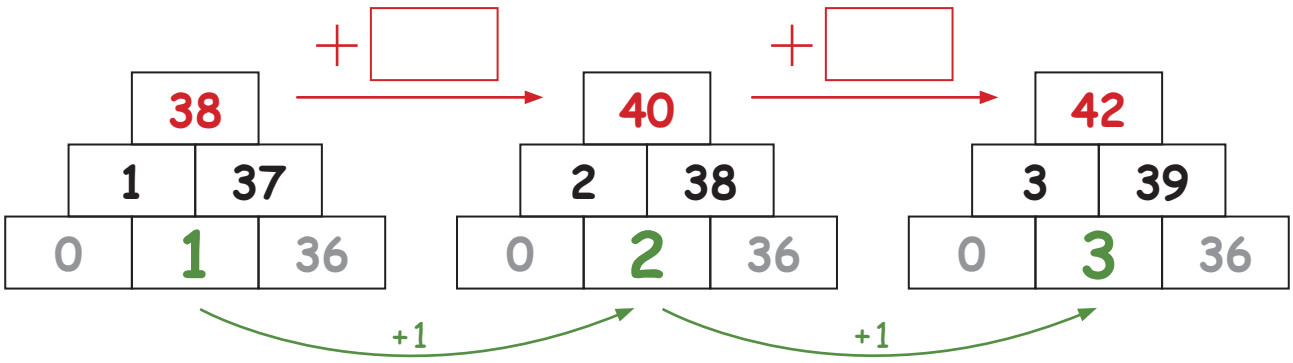

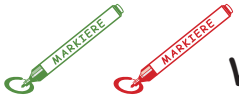

6 ★★

Was passiert mit dem Deckstein, wenn der Mittelstein um 1 größer wird?

Wenn der Mittelstein um 1 größer wird, **dann** _____

_____

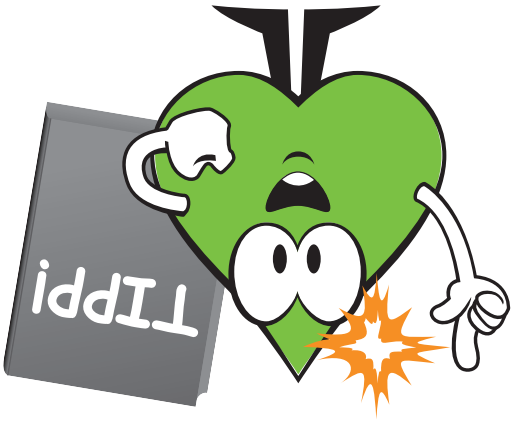

Tipp 3

6 ★★

● ● ●	???	

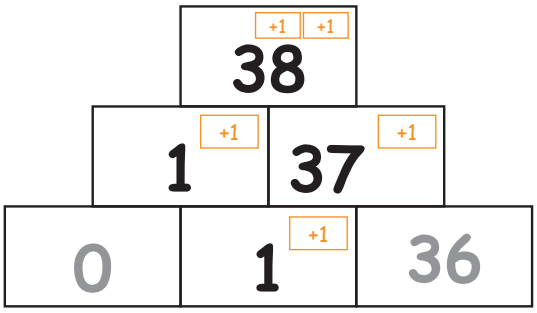

6 ★★

Begründe, **warum** das so ist!

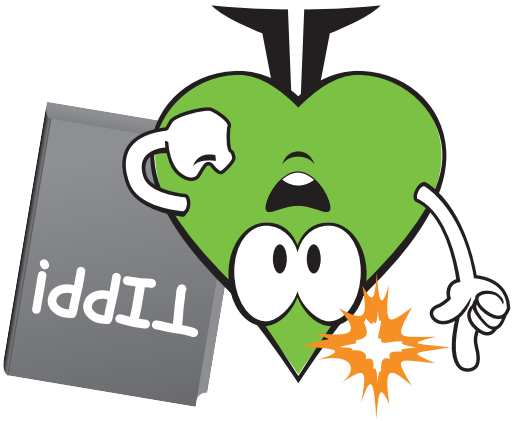

Begründung:

Wenn der Mittelstein um 1 größer wird, dann werden _____ Steine in der _____ Reihe auch _____ größer.
Der _____ wird dann _____ größer.

zweiten	beide	um 2	Deckstein	um 1

Tipp 1

7 ★ ☆

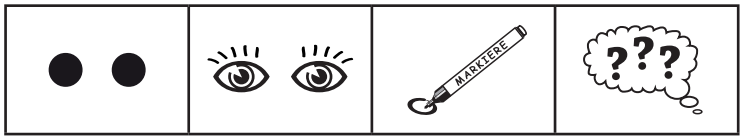

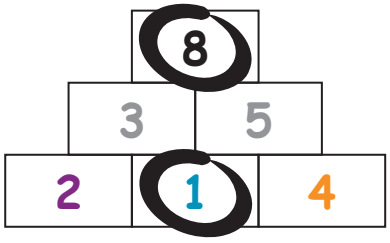

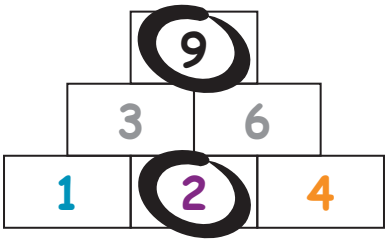

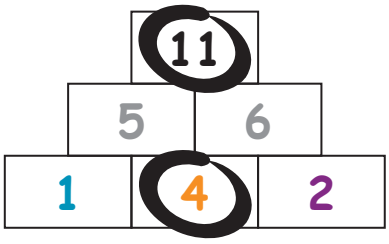

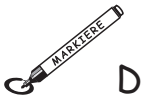

7 ☆ ★

Wann ist der Deckstein am kleinsten? Wann ist der Deckstein am größten?

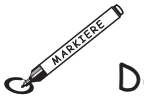

Der Deckstein ist dann am kleinsten, wenn der Mittelstein _____

_____

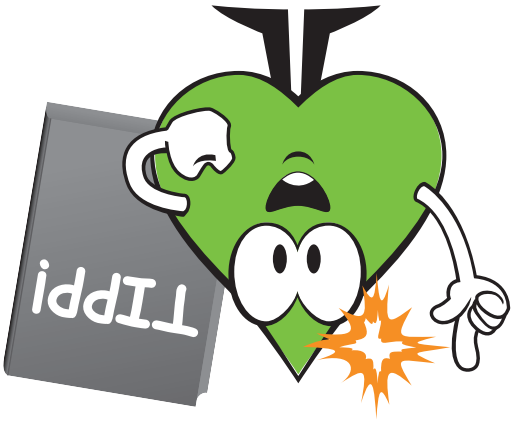

Der Deckstein ist dann am größten, wenn der Mittelstein _____

_____

Tipp 2

7 ★ ☆

● ● ● | ??? | ✎

7 ☆ ★

Begründe, **warum** das so ist!

	2+1+1+4	
2+1		1+4
2	1	4

	1+2+2+4	
1+2		2+4
1	2	4

	1+4+4+2	
1+4		4+2
1	4	2

Begründung:

Der Mittelstein ist der wichtigste Stein.

Er ist _____ im Deckstein enthalten.

☐ einmal ☐ zweimal ☐ viermal

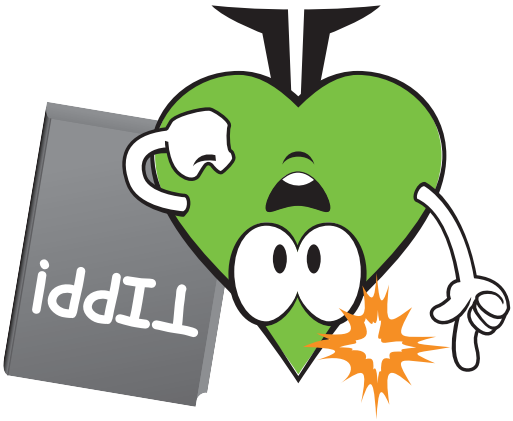

Tipp 1

7 ★★

● ●	👁 👁	MARKIERE	???

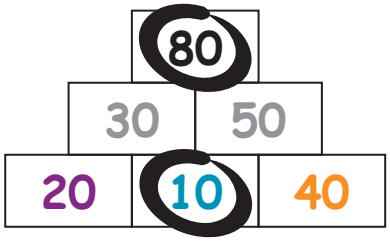

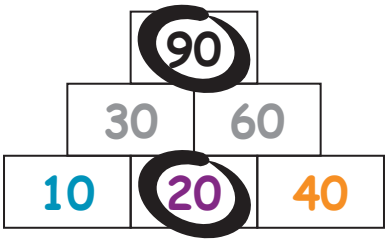

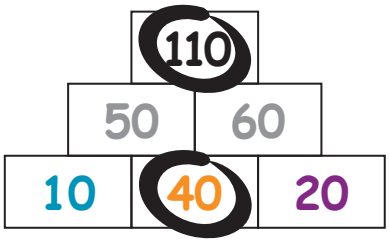

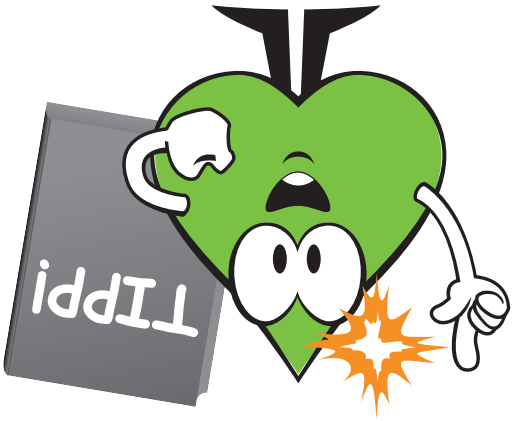

7 ★★

Wann ist der Deckstein am kleinsten? Wann ist der Deckstein am größten?

MARKIERE Der Deckstein ist dann am kleinsten, wenn der Mittelstein _____

_____

MARKIERE Der Deckstein ist dann am größten, wenn der Mittelstein _____

_____

Tipp 2

7 ★★

---

7 ★★

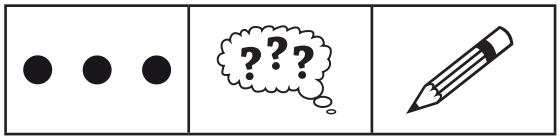

Begründe, **warum** das so ist!

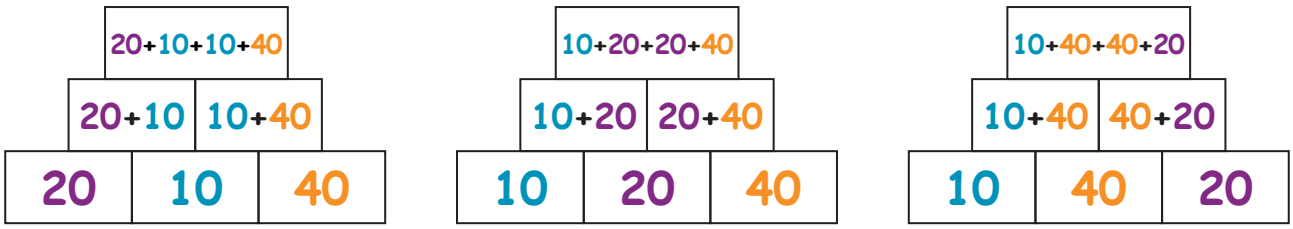

Begründung:

Der Mittelstein ist der wichtigste Stein.

Er ist _____ im Deckstein enthalten.

☐ einmal ☐ zweimal ☐ viermal