Entdeckungen an Zahlenmauern

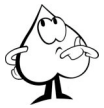

a)

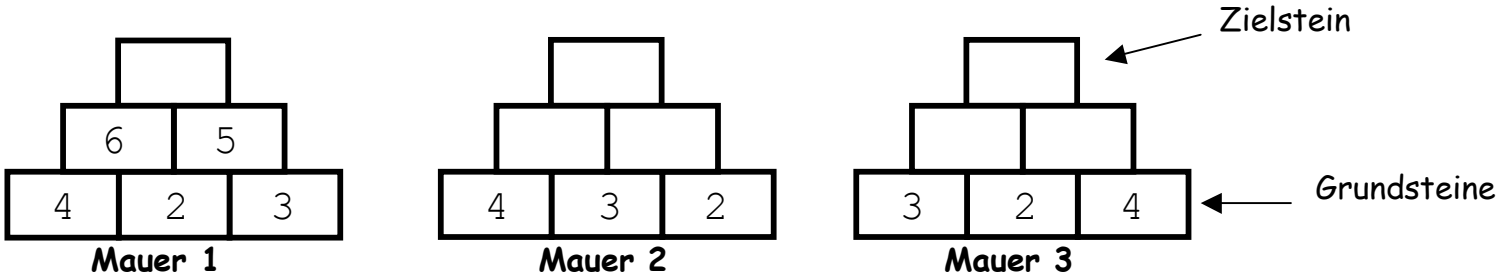

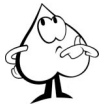

Rechnen Sie die Zahlenmauern aus.

b)

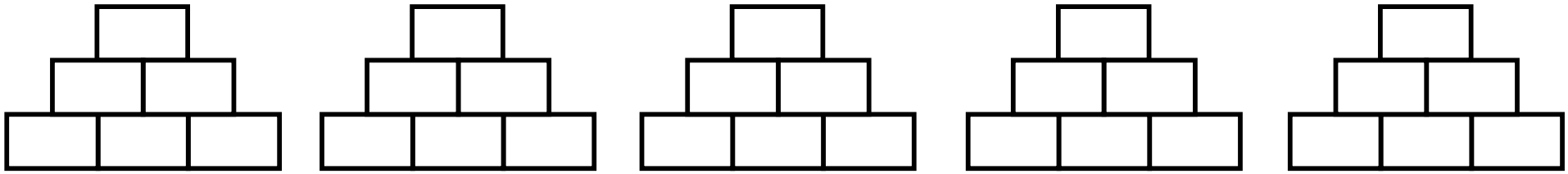

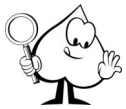

Gibt es noch mehr Zahlenmauern mit den Grundsteinen 2, 3 und 4? Probieren Sie!

c) Vergleichen Sie die Mauern. Finden Sie die Zahlenmauer mit dem größten und dem kleinsten Zielstein.
Was fällt Ihnen auf? * Können Sie erklären, warum das so ist?