Würfelbilder

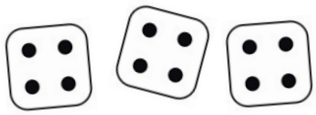

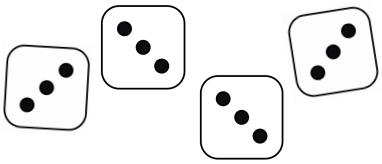

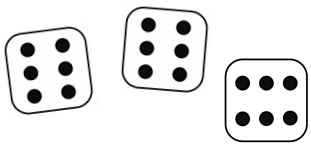

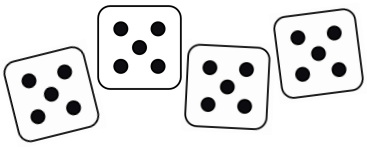

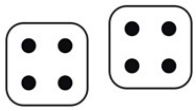

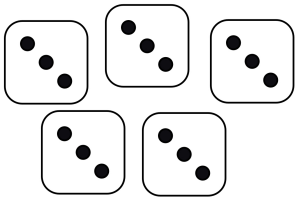

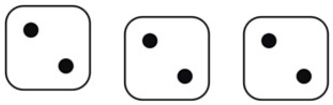

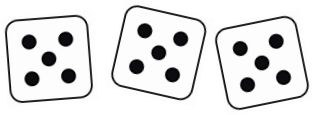

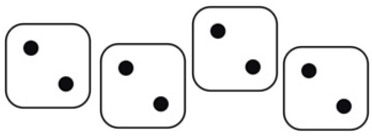

Schreibe Aufgaben zum Würfelbild.

3 Vierer

3 mal 4

4 + 4 + 4 = 12

Dezember 2022 © SchuMaS in Anlehnung an: Mathe sicher können primar

Würfelbilder

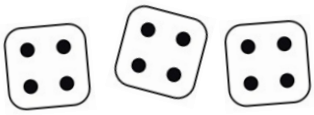

Zeichne das Würfelbild. Schreibe Aufgaben zum Würfelbild.

3 Vierer

3 mal 4

4 + 4 + 4 = 16

Würfelbilder

Zeichne das Würfelbild. Schreibe Aufgaben zum Würfelbild.

Dezember 2022 © SchuMaS in Anlehnung an: Mathe sicher können primar