AB 2: Was wurde gewürfelt?

Anna hat die Einser, Zweier und Dreier gesammelt.
Zusammen hat sie 10 Punkte. Was hat Anna gewürfelt?
Male die Würfel passend zur Punktzahl an und notiere die Rechnung.

Würfelbild	Rechnung	Punkte
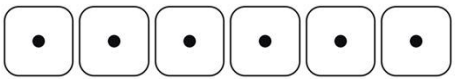		
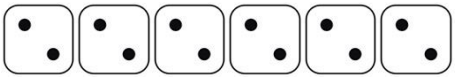		
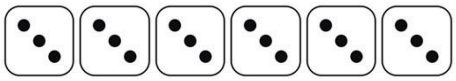		
		10

Finde weitere Möglichkeiten.

Würfelbild	Rechnung	Punkte
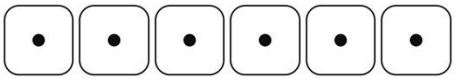		
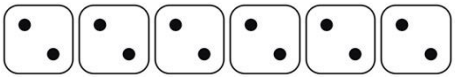		
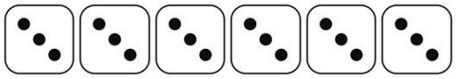		
		10

Würfelbild	Rechnung	Punkte
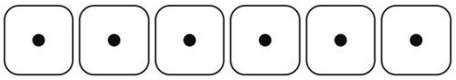		
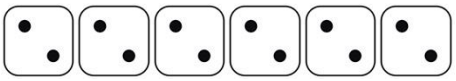		
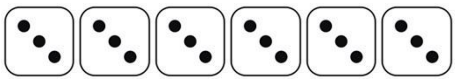		
		10

Dezember 2022 © SchuMaS

AB 2: Was wurde gewürfelt?

Würfelbild	Rechnung	Punkte
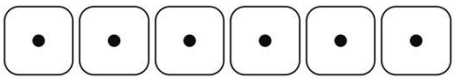		
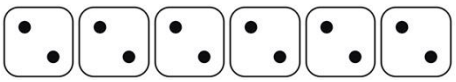		
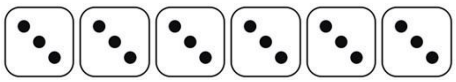		
		10

Würfelbild	Rechnung	Punkte
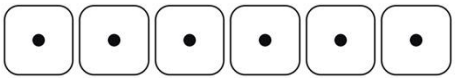		
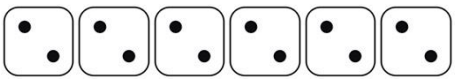		
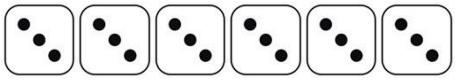		
		10

Würfelbild	Rechnung	Punkte
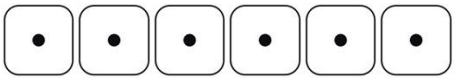		
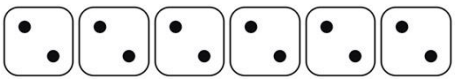		
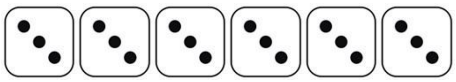		
		10

AB 3: Was wurde gewürfelt?

Tom hat die Einser, Vierer und Fünfer gesammelt.
Zusammen hat er 21 Punkte. Was hat Tom gewürfelt?
Male die Würfel passend zur Punktzahl an und notiere die Rechnung.

Würfelbild	Rechnung	Punkte
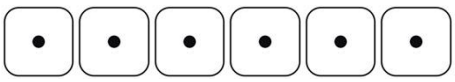		
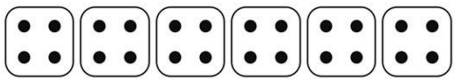		
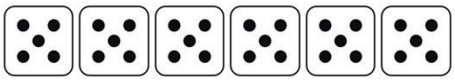		
		21

Finde weitere Möglichkeiten.

Würfelbild	Rechnung	Punkte
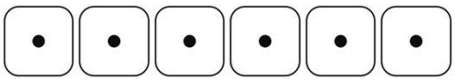		
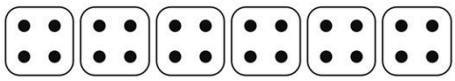		
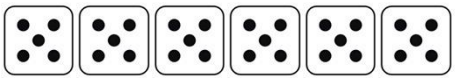		
		21

Würfelbild	Rechnung	Punkte
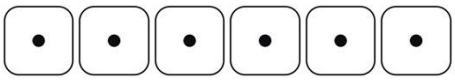		
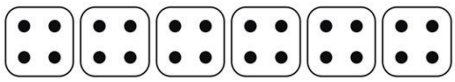		
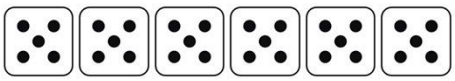		
		21

Dezember 2022 © SchuMaS

AB 3: Was wurde gewürfelt?

Würfelbild	Rechnung	Punkte
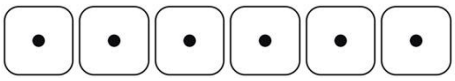		
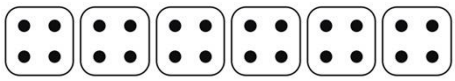		
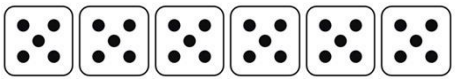		
		21

Würfelbild	Rechnung	Punkte
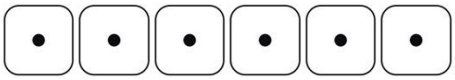		
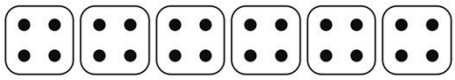		
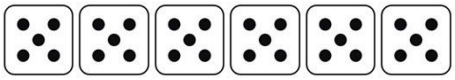		
		21

Würfelbild	Rechnung	Punkte
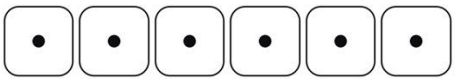		
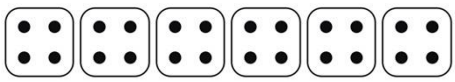		
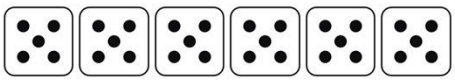		
		21

Dezember 2022 © SchuMaS

Lösungsblatt

AB 2: Was wurde gewürfelt?

	Einser	Zweier	Dreier
Möglichkeit 1	6	2	
Möglichkeit 2	5	1	1
Möglichkeit 3	4	3	
Möglichkeit 4	4		2
Möglichkeit 5	3	2	1
Möglichkeit 6	2	4	
Möglichkeit 7	2	1	2
Möglichkeit 8	1		3
Möglichkeit 9	1	3	1
Möglichkeit 10		2	2
Möglichkeit 11		5	

AB 3: Was wurde gewürfelt?

	Einser	Vierer	Fünfer
Möglichkeit 1	6		3
Möglichkeit 2	5	4	
Möglichkeit 3	4	3	1
Möglichkeit 4	3	2	2
Möglichkeit 5	2	1	3
Möglichkeit 6	1		4
Möglichkeit 7	1	5	